Ворожцов Илья

Домашнее задание ЗАЩИТА ДВУХ КОНЕЙ

№1.

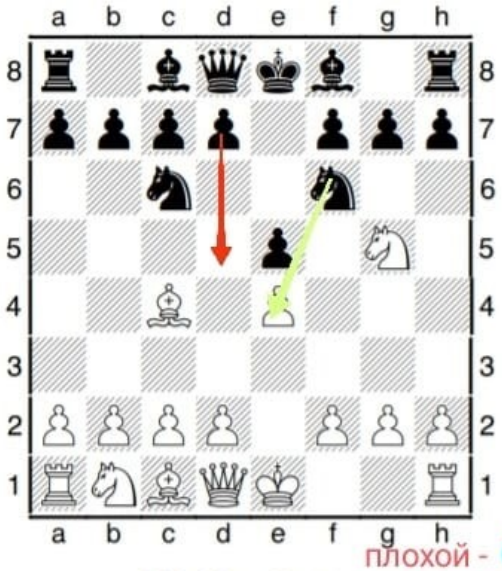

Укажите 2 хода чёрных: лучший и рискованный, но интересный

№2.

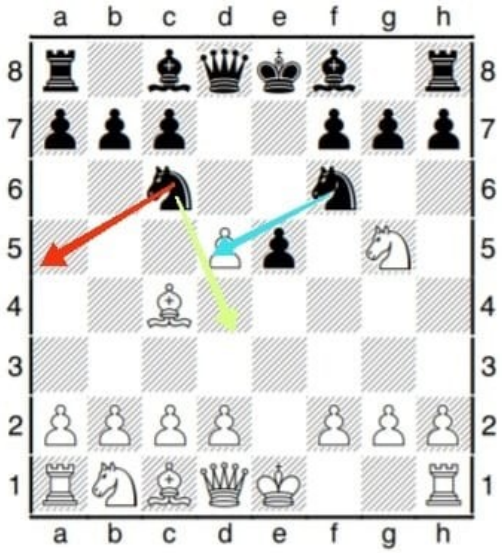

Укажите 3 хода чёрных: хороший, интересный и плохой

плохой -
хороший -
интересный-

№3.

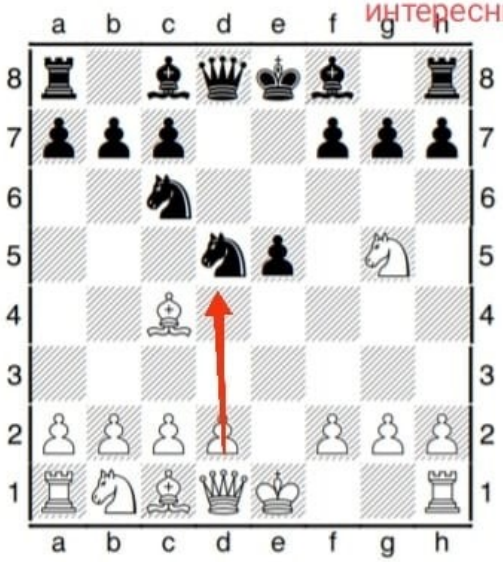

Ход белых

№4.

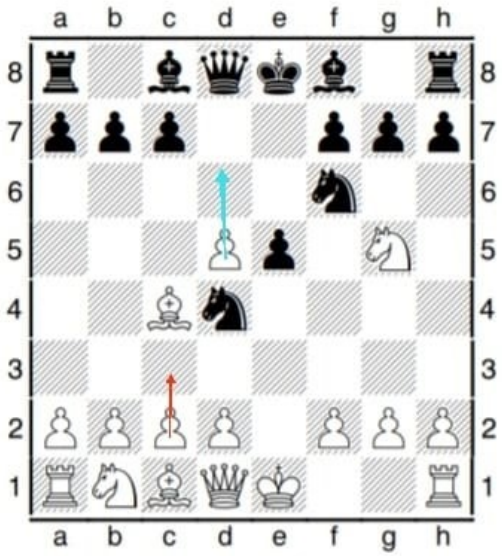

Ход белых

№5.

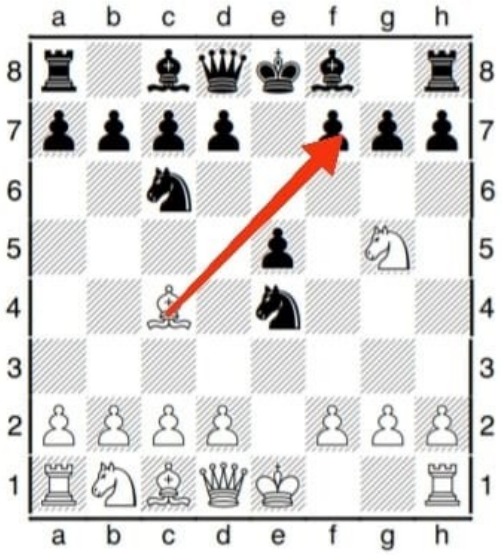

Ход белых

№6.

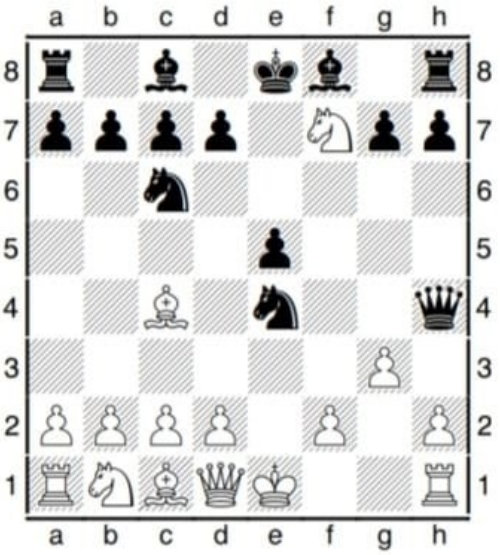

Ход чёрных. Приведите вариант

1... к:g3 2. fg фе4+ 3. се2 ф:h1.
−+