Домашнее задание ИТАЛЬЯНСКАЯ ПАРТИЯ

№1.

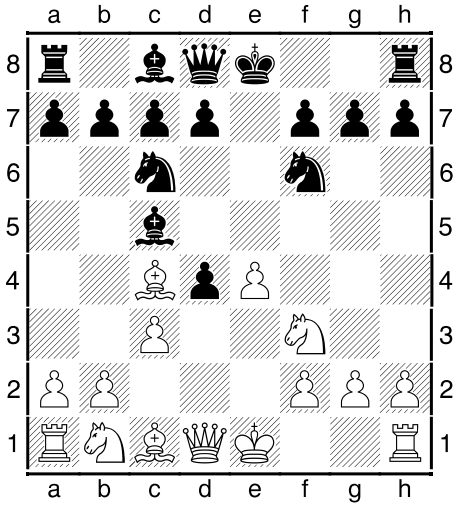

Укажите 2 лучших хода белых

№2.

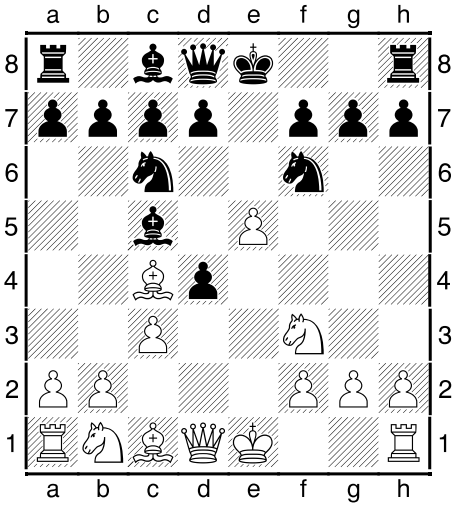

Ход чёрных

№3.

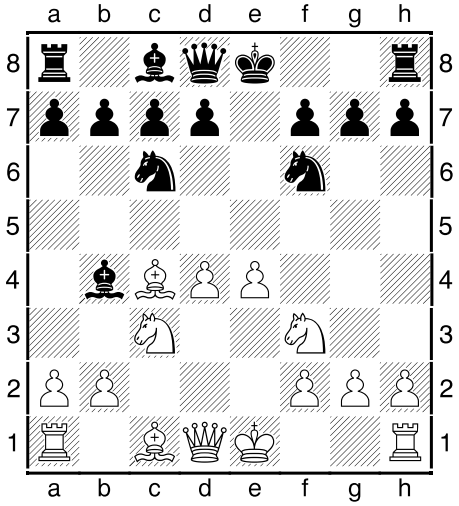

Ход чёрных

№4.

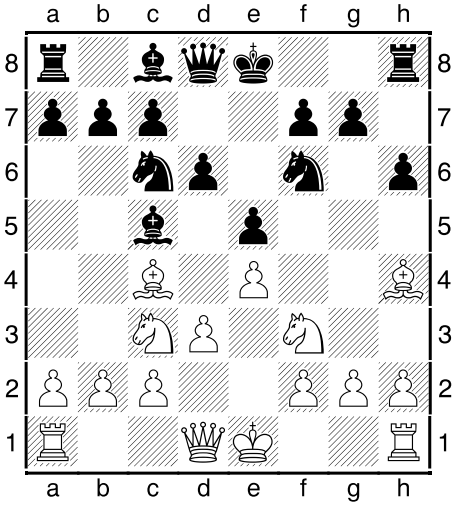

Ход чёрных

№5.

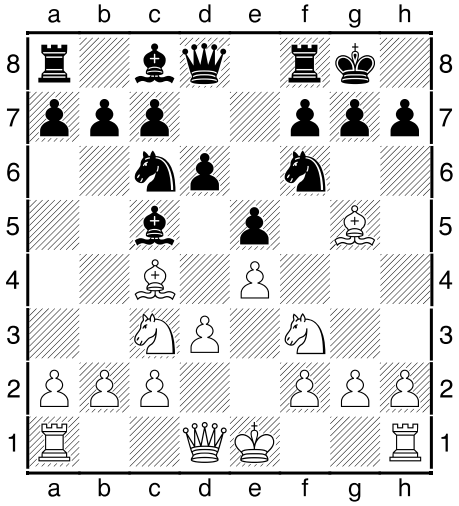

Ход белых

№6.

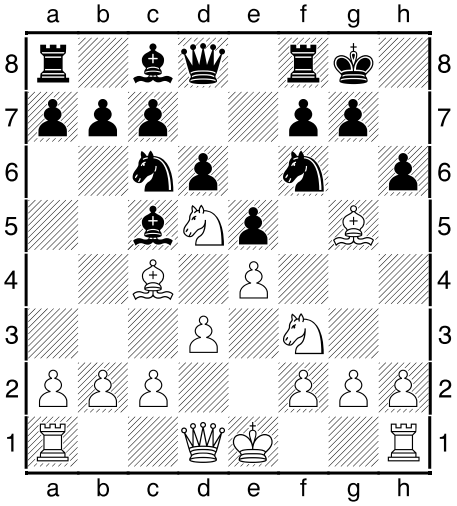

Ход белых